به نام خالق یکتا

نام زیبایم: دبستان:

۱_ عزیزم کسرها را روی ساعت نشان بده.

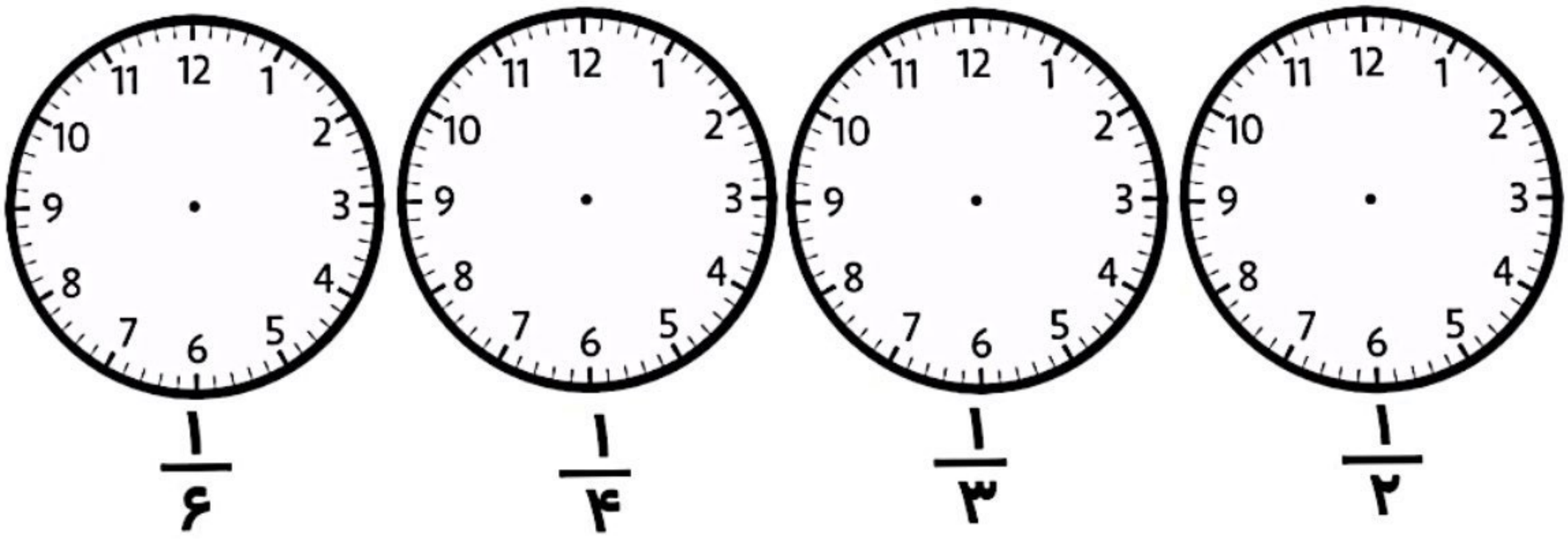

۲_کسر را روی ساعت‌ها نشان دهید و جاهای خالی را کامل کنید.

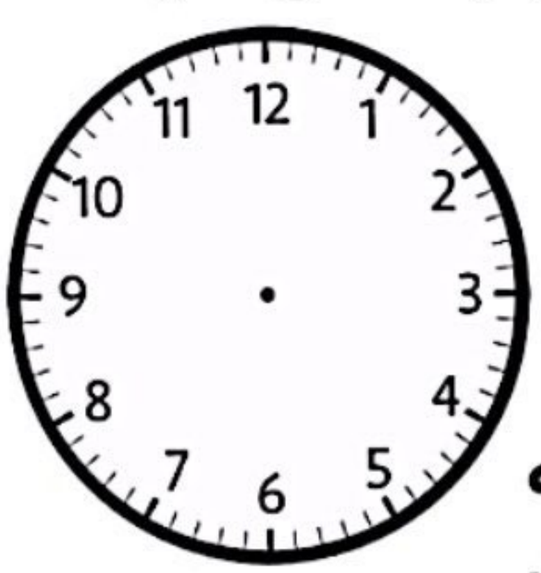

$\frac{۱}{۲}$ ساعت

همان..... دقیقه

یا ..... می‌گویند.

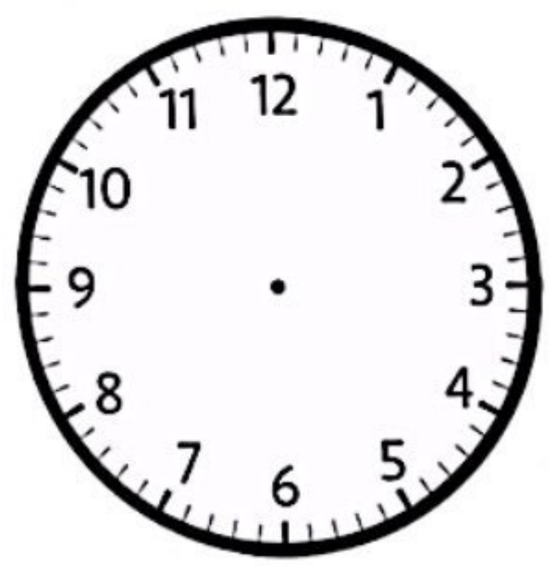

$\frac{۱}{۴}$ ساعت

همان..... دقیقه

یا ..... می‌گویند.

۳_باتوجه به ساعت جاهای خالی را کامل کنید.

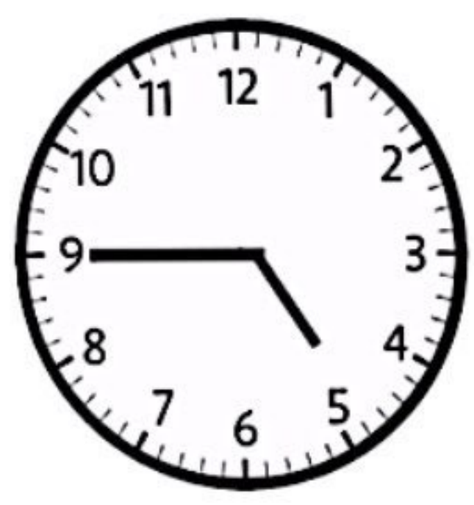

ساعت..... مانده به ۵ است.

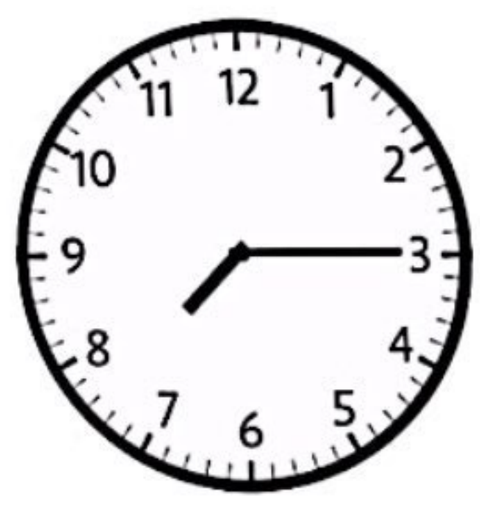

ساعت ۷ و .... است

کاربرد کسر در ساعت

Scanned with CamScanner